HRADIŠTĚ A, DÚ01a, 06.09.2019
Taktika a koncovky

první strana ze dvou

1.

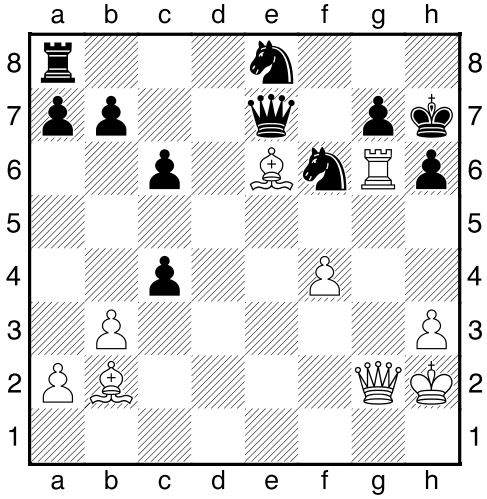

příklad Bílý na tahu (pš 4/190)

?

2.

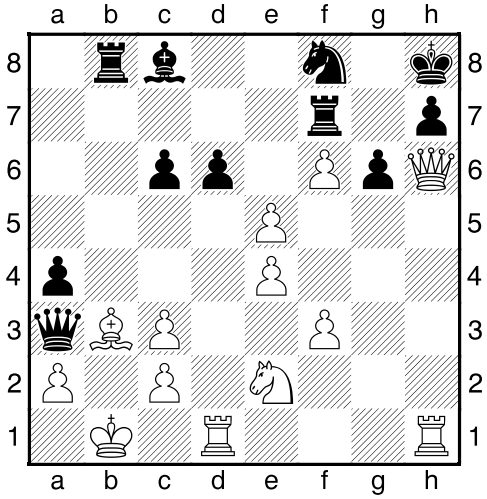

příklad Bílý na tahu (pš 2/146)

?

3.

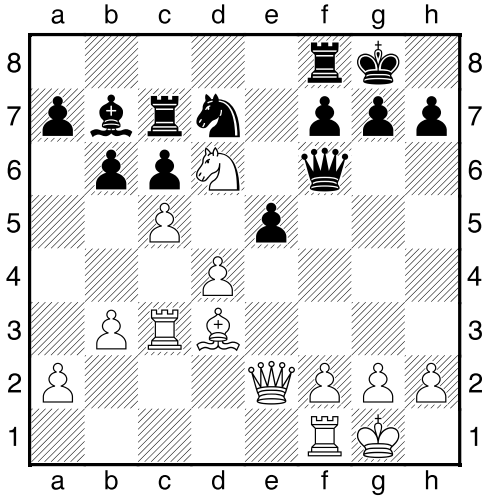

příklad Bílý na tahu (pš x258)

?

4.

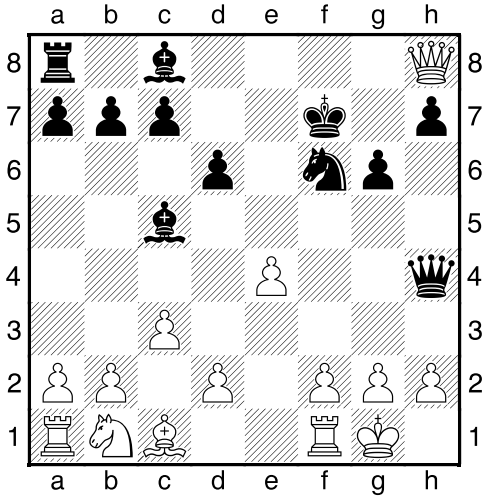

příklad Černý na tahu (pš 1/300)

?

HRADIŠTĚ A, DÚ01a, 06.09.2019
Taktika a koncovky

!!! Pod každý diagram napište správný úvodní tah a jak partie dopadne !!!
druhá strana ze dvou

5.

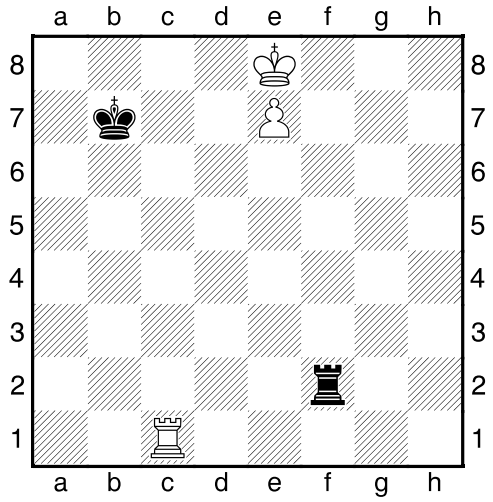

příklad Bílý na tahu

?, ?

6.

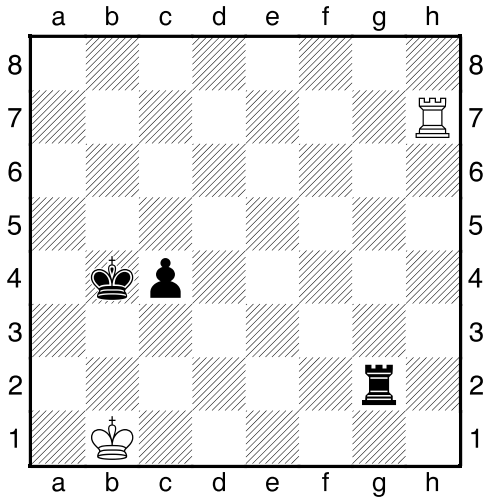

příklad Bílý na tahu

?, ?

7.

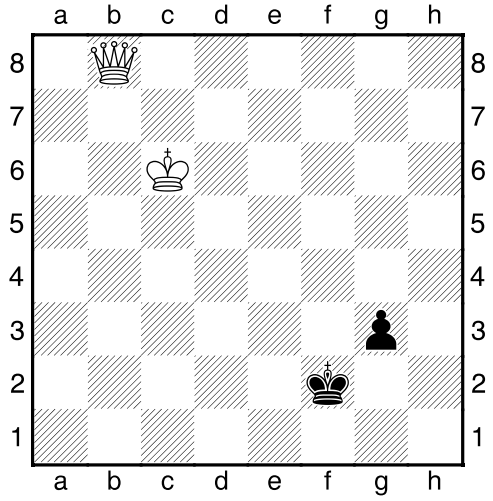

příklad Černý na tahu

?, ?

8.

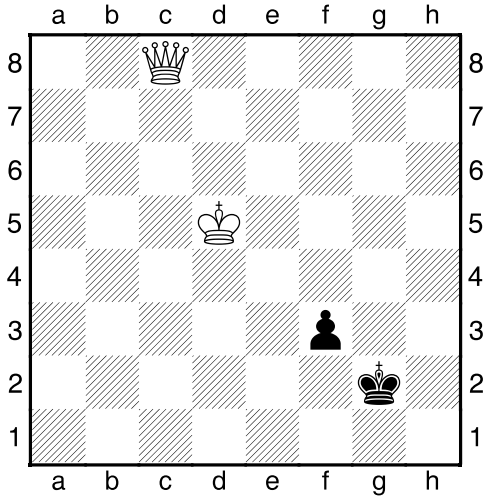

příklad Černý na tahu

?, ?