**HRADIŠTĚ A, DÚ02a, 14.09.2020,**
**Taktika obtížnější**

**první strana ze dvou**

1.

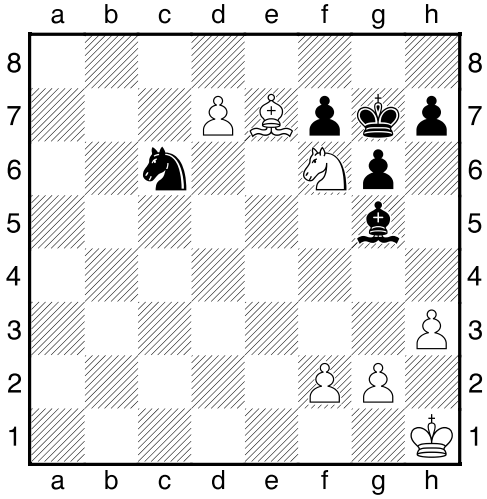

příklad Bílý na tahu (pš 2/93)

?

2.

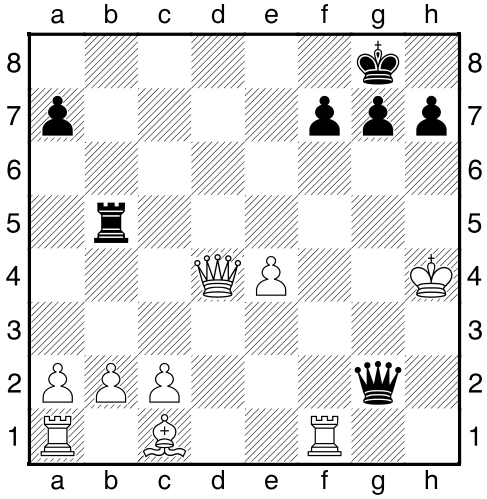

příklad Černý na tahu (pš x068)

?

3.

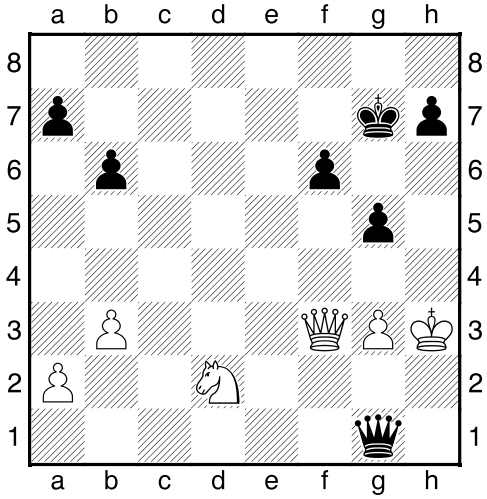

příklad Černý na tahu (pš 3/60)

?

4.

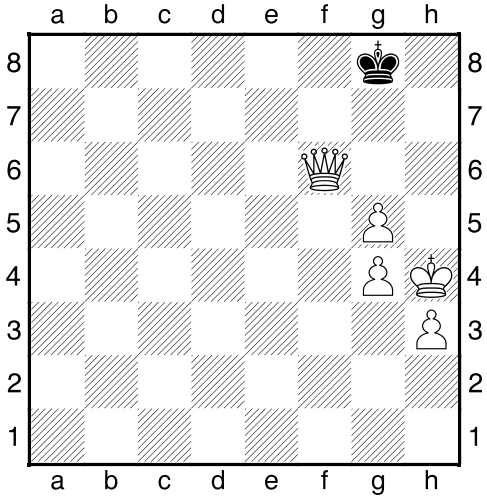

příklad Bílý na tahu (pš x077)

Mat 3. tahem.

**<u>HRADIŠTĚ A, DÚ02a, 14.09.2020,</u>**
**<u>Taktika a koncovky</u>**
(ŠK Biolek 007,3)

**!!! Pod každý diagram napište první tah a jak partie dopadne !!!**
(navíc můžete v diagramech označit KP)
**druhá strana ze dvou**

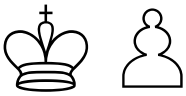

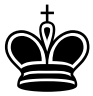

1.

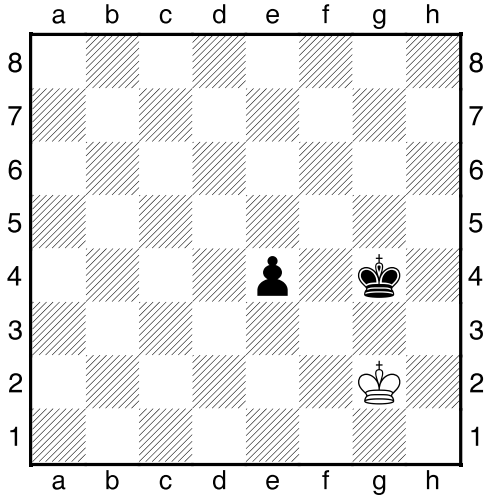

příklad Černý na tahu

2.

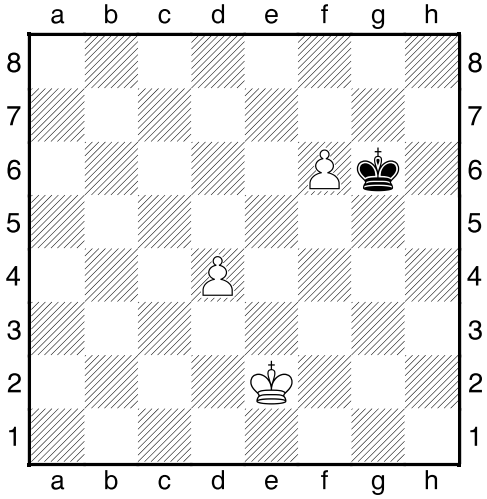

příklad Bílý na tahu

3.

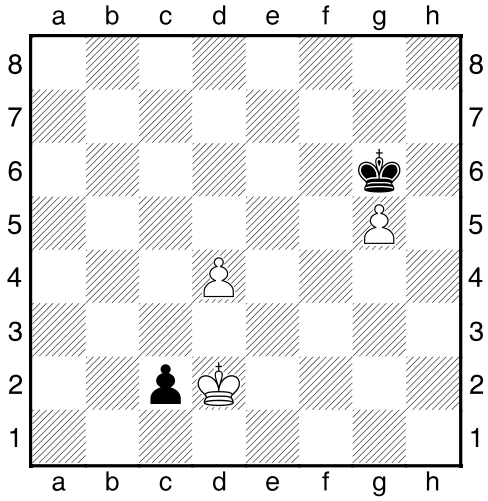

příklad Bílý na tahu

4.

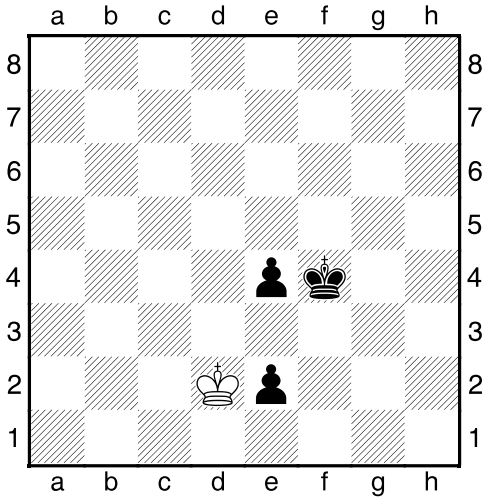

příklad Černý na tahu