HRADIŠTĚ A DÚ16a 04.01.2021,
Taktika a koncovky

první strana ze dvou

1.

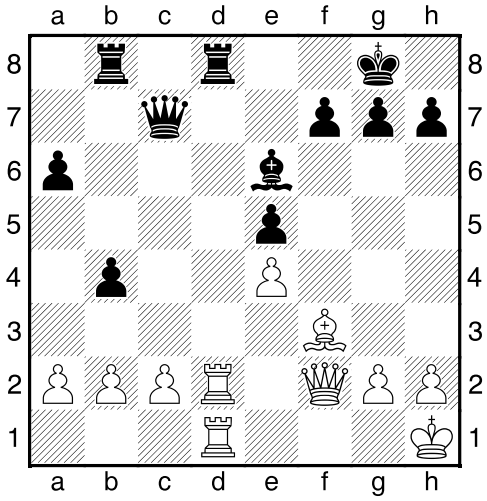

příklad Bílý na tahu (pš 2/10)

?

2.

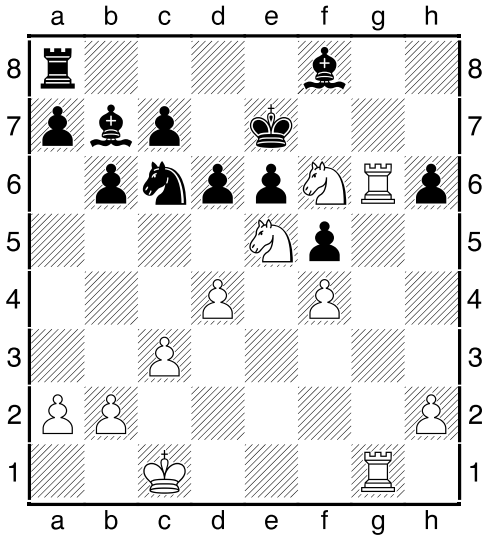

příklad Bílý na tahu (pš 3/205)

?

3.

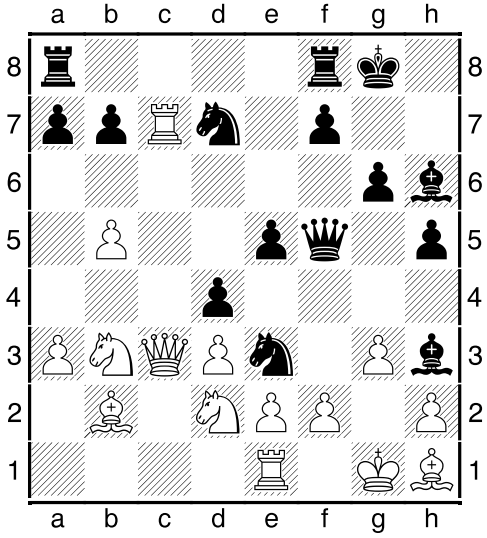

příklad Bílý na tahu (pš 6/192)

?

4.

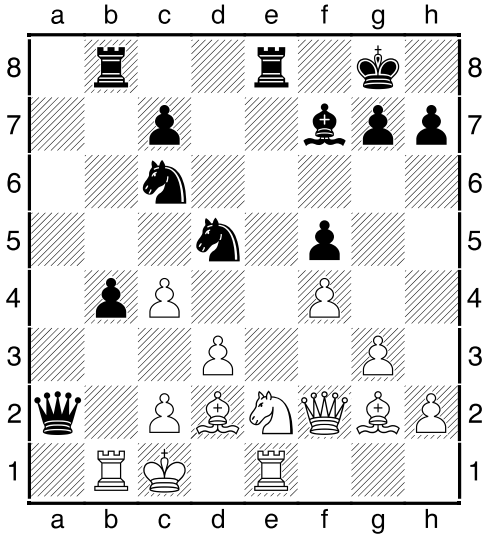

příklad Černý na tahu (pš x408)

?

<u>HRADIŠTĚ A DÚ16a 04.01.2021,</u>
<u>Taktika a koncovky</u>
(ŠK Biolek 009,1)

!!! Pod každý diagram napište první tah a jak partie dopadne !!!

druhá strana ze dvou

1.

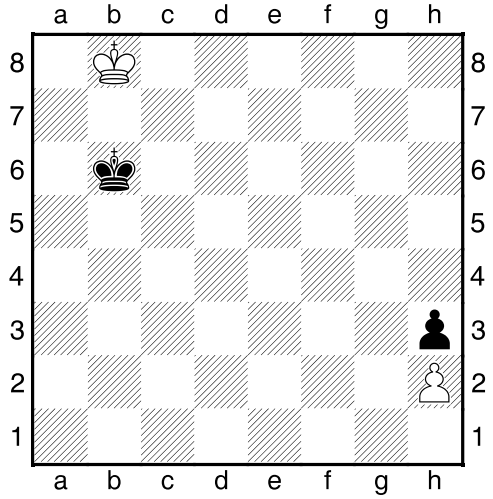

příklad Bílý na tahu

2.

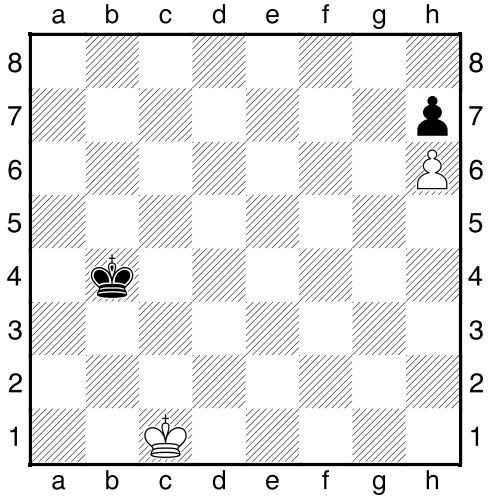

příklad Černý na tahu

3.

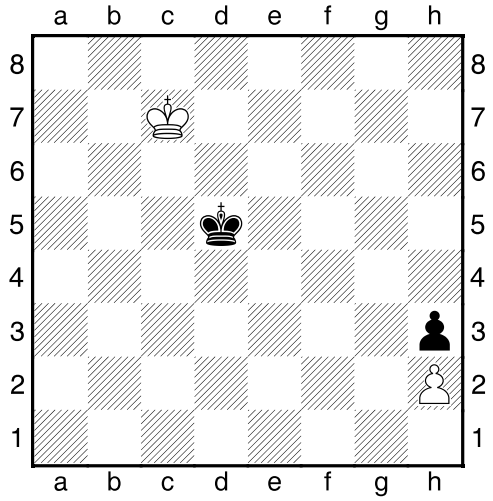

příklad Bílý na tahu

4.

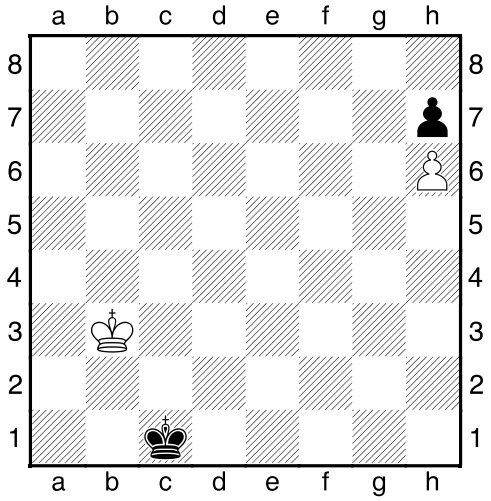

příklad Černý na tahu