HRADIŠTĚ B DÚ09a 02.11.2020,
Taktika a koncovky

první strana ze dvou

1.

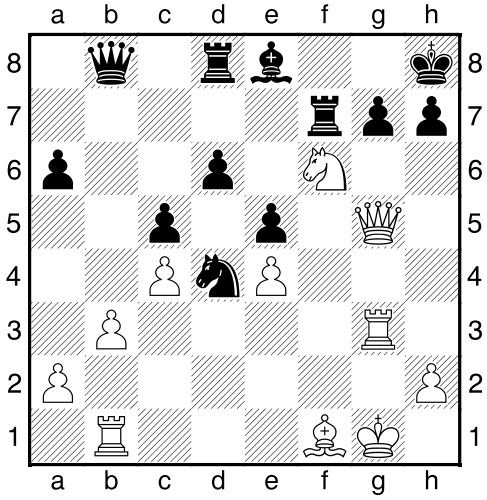

příklad Bílý na tahu (pš x255)

?

2.

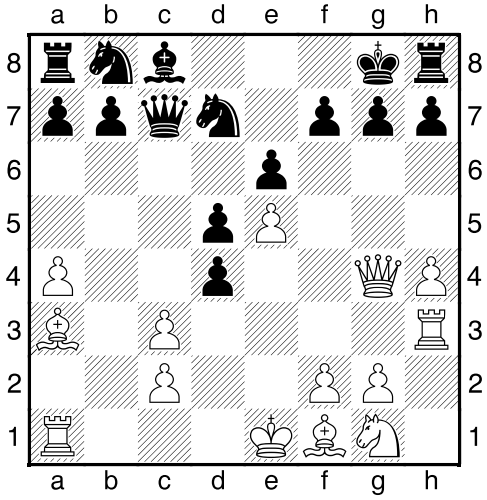

příklad Bílý na tahu (pš x438)

?

3.

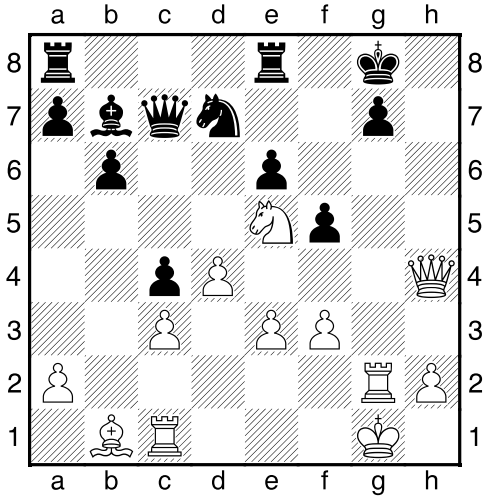

příklad Bílý na tahu (pš 4/287)

?

4.

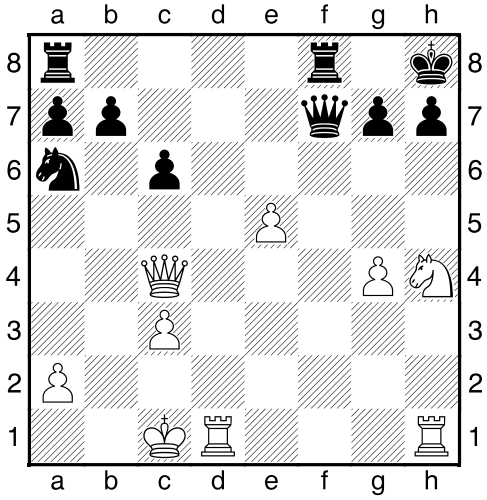

příklad Bílý na tahu (pš 1/168)

?

<u>HRADIŠTĚ B DÚ09a 02.11.2020,</u>
<u>Taktika a koncovky</u>
(Biolek 010,1)

!!! Pod každý diagram napište první tah a jak partie dopadne !!!

druhá strana ze dvou

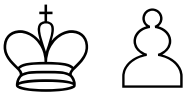

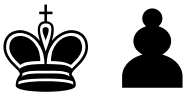

1.

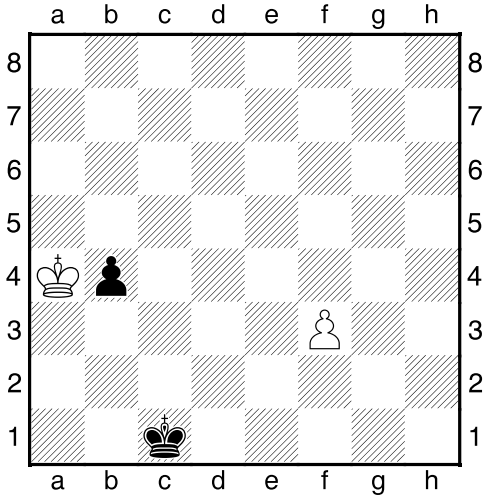

příklad Černý na tahu

2.

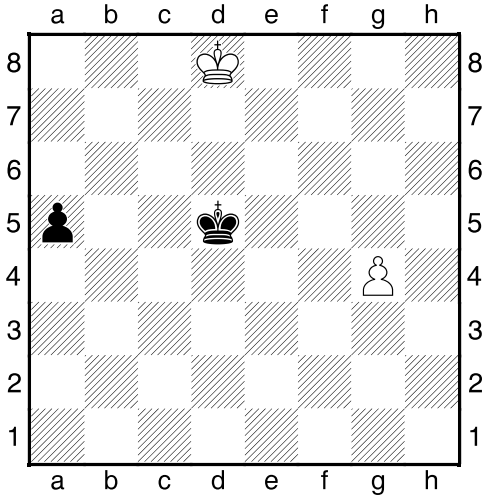

příklad Bílý na tahu

3.

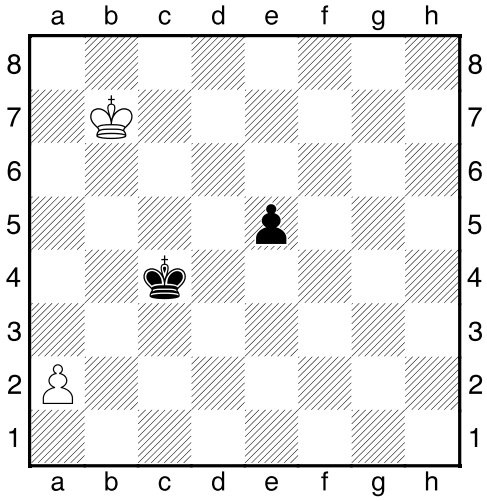

příklad Bílý na tahu

4.

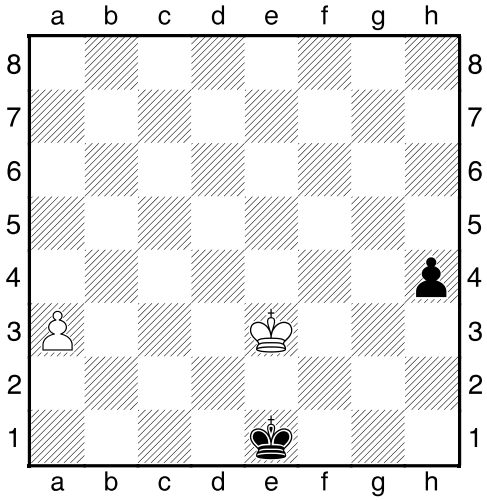

příklad Černý na tahu