HRADIŠTĚ A, DÚ02a, 13.09.2021,
Taktika a koncovky

1.

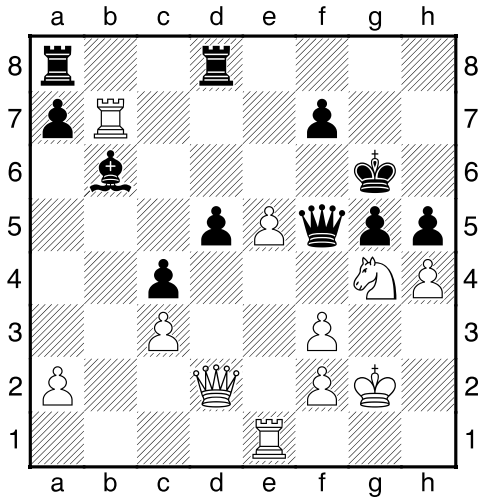

příklad Bílý na tahu (pš x409)

?

2.

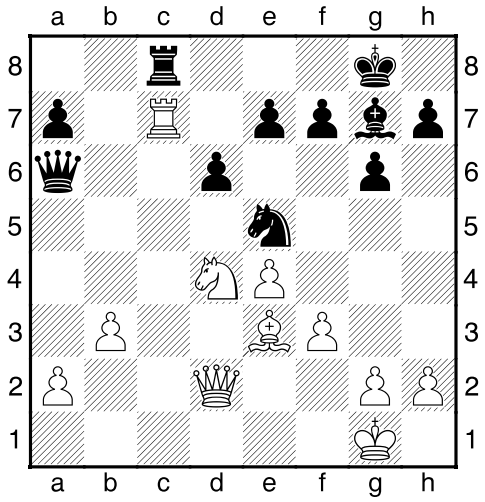

příklad Bílý na tahu (pš 3/130)

?

3.

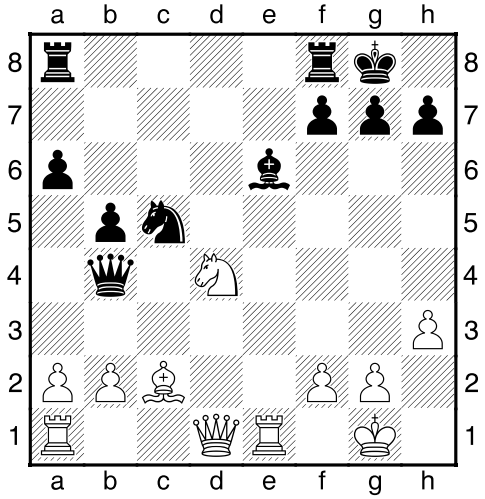

příklad Bílý na tahu (pš x399)

?

4.

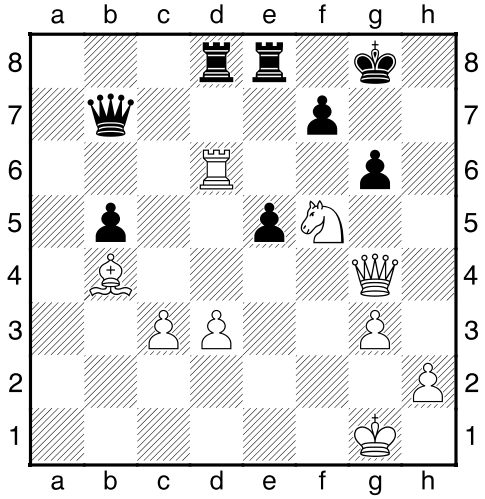

příklad Bílý na tahu (pš 2/287)

?

<u>HRADIŠTĚ A, DÚ02a, 13.09.2021,</u>
<u>Taktika a koncovky</u>
(ŠK Biolek 009,1)

!!! Pod každý diagram napište první tah a jak partie dopadne !!!

druhá strana ze tří

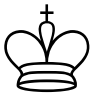

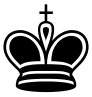

1.

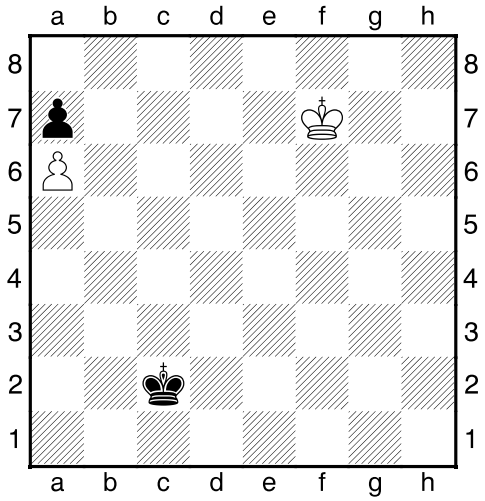

příklad Bílý na tahu

2.

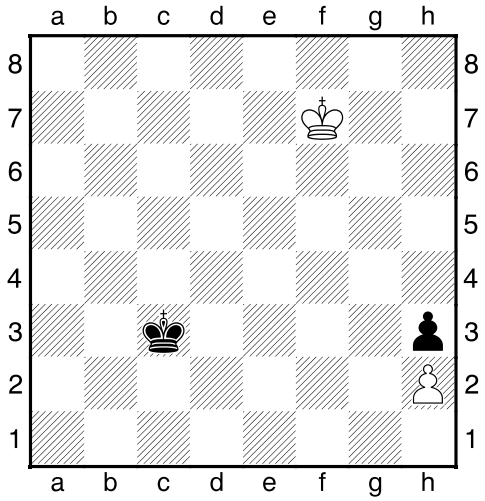

příklad Černý na tahu

3.

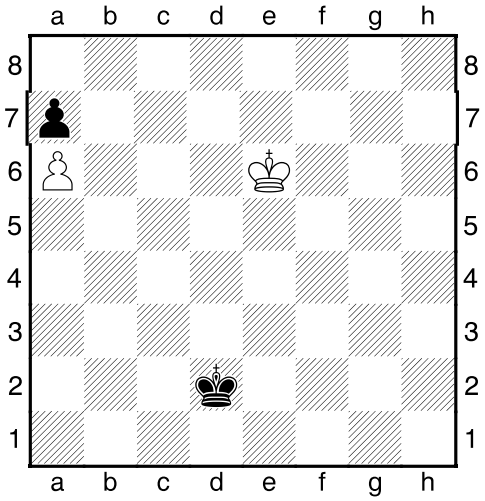

příklad Černý na tahu

4.

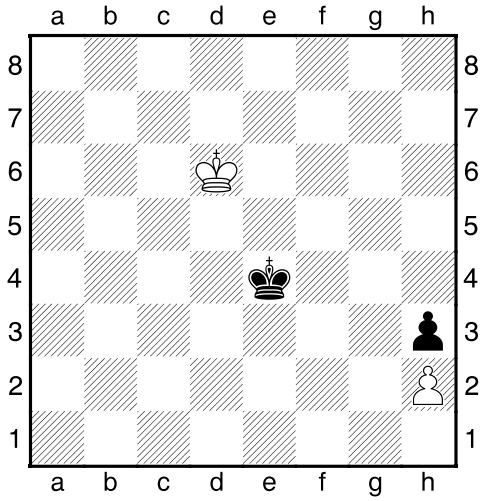

příklad Bílý na tahu

<u>HRADIŠTĚ A, DÚ02a, 13.09.2021,</u>
<u>Taktika a koncovky</u>
(ŠK Biolek 009,1)

!!! Pod každý diagram napište první tah a jak partie dopadne !!!

třetí strana ze tří

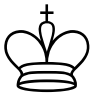

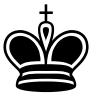

5.

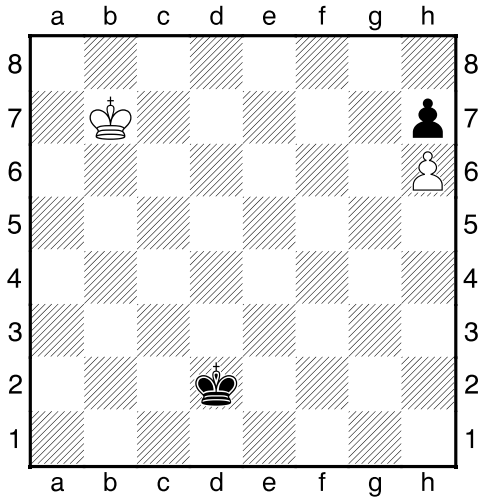

příklad Bílý na tahu

6.

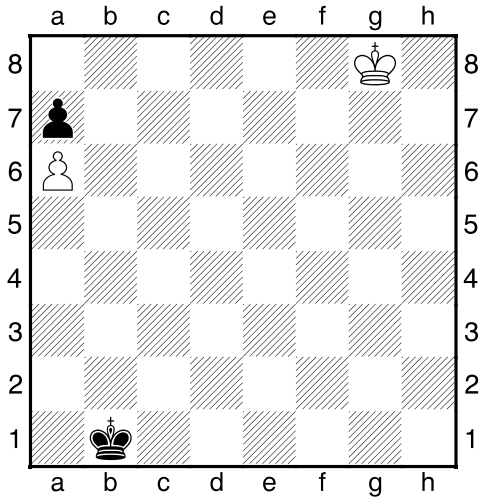

příklad Bílý na tahu

7.

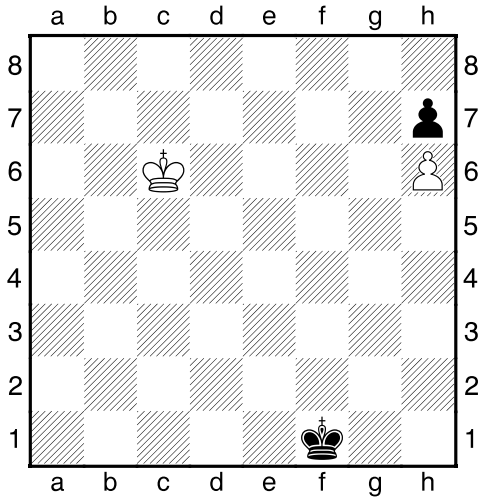

příklad Černý na tahu

8.

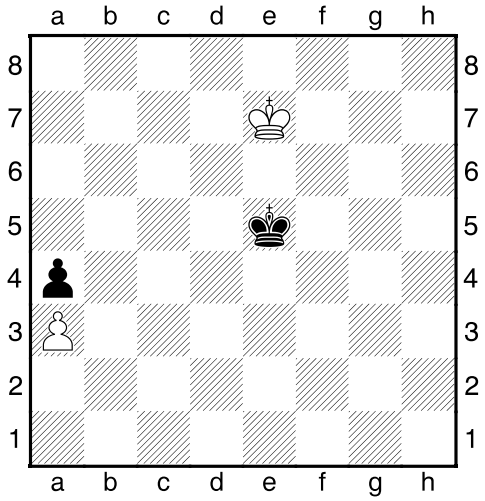

příklad Bílý na tahu