**HRADIŠTĚ A, DÚ04a, 28.09.2020,**
**Taktika a koncovky**

**první strana ze dvou**

1.

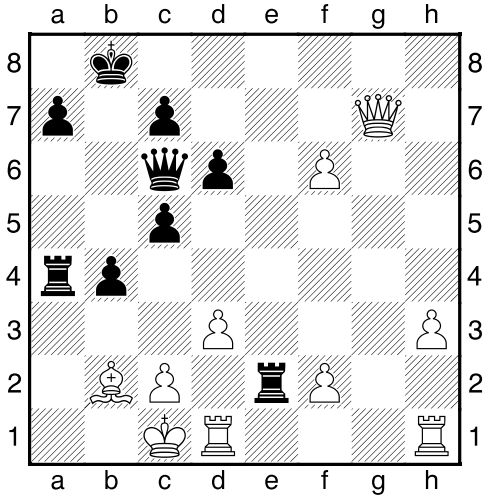

příklad Černý na tahu (pš 2/58)

?

2.

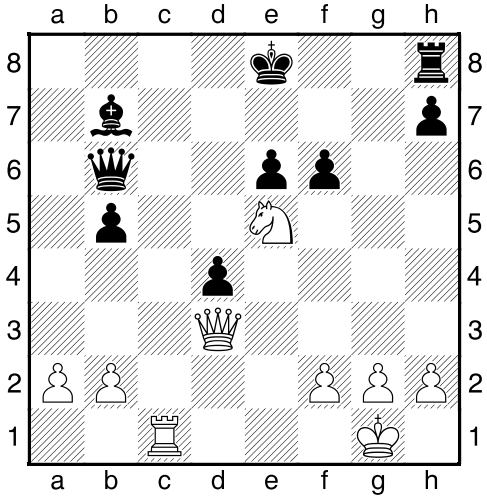

příklad Bílý na tahu (pš 1/112)

?

3.

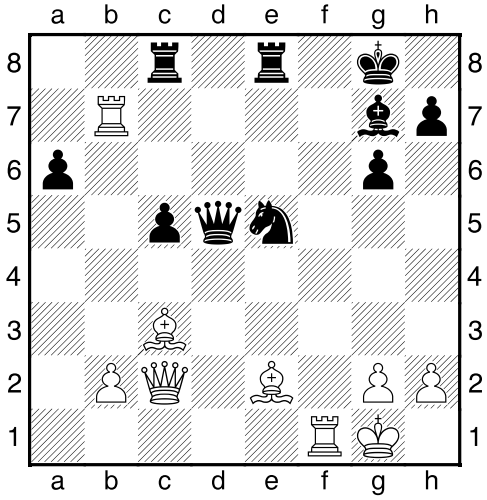

příklad Bílý na tahu (pš 2/135)

?

4.

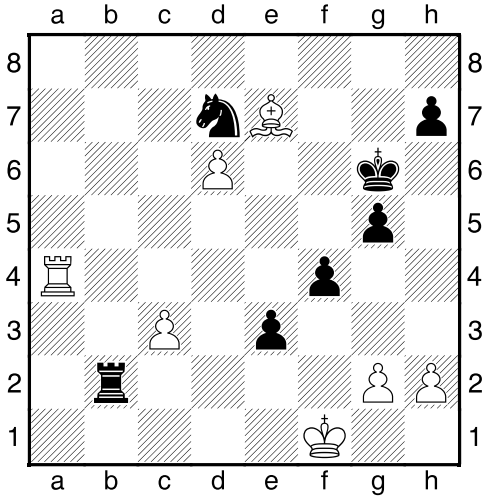

příklad Černý na tahu (pš 5/175)

?

**<u>HRADIŠTĚ A, DÚ04a, 28.09.2020,</u>**
**<u>Taktika a koncovky</u>**
(ŠK Biolek 007,y)

**!!! Pod každý diagram napište první tah a jak partie dopadne !!!**

**druhá strana ze dvou**

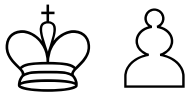

* * * 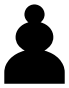 * * *

1.

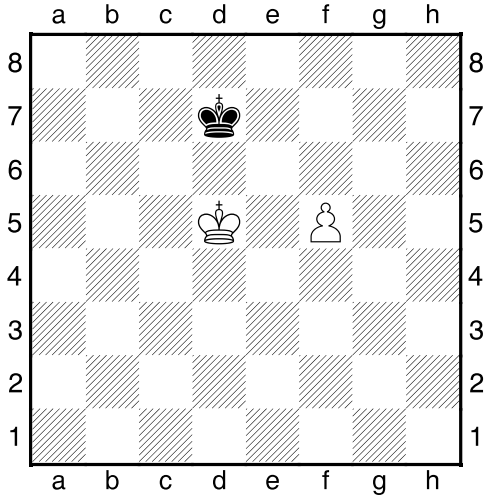

příklad Bílý na tahu

2.

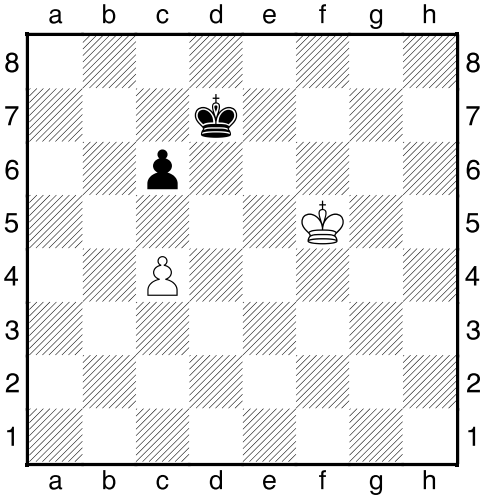

příklad Bílý na tahu

3.

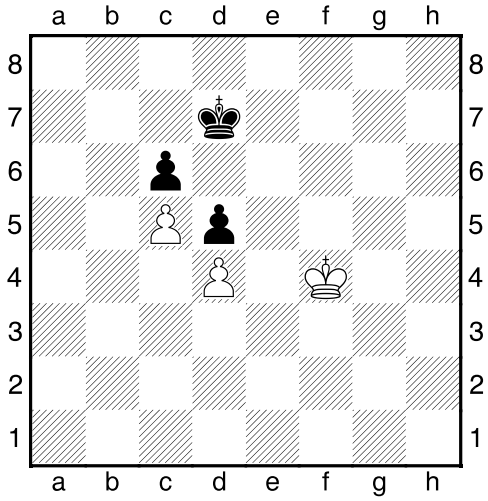

příklad Bílý na tahu

4.

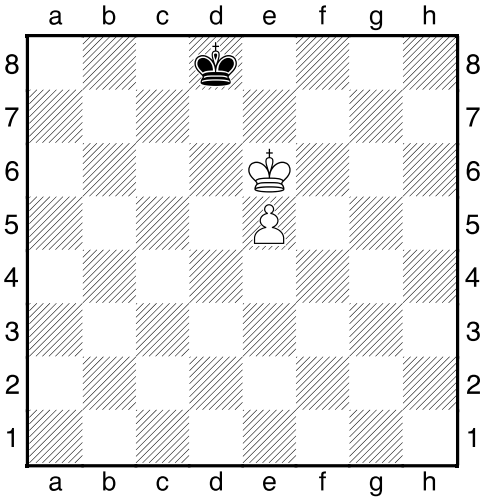

příklad Černý na tahu