HRADIŠTĚ A DÚ38a 07.06.2021,
Taktika a koncovky

první strana ze dvou

1.

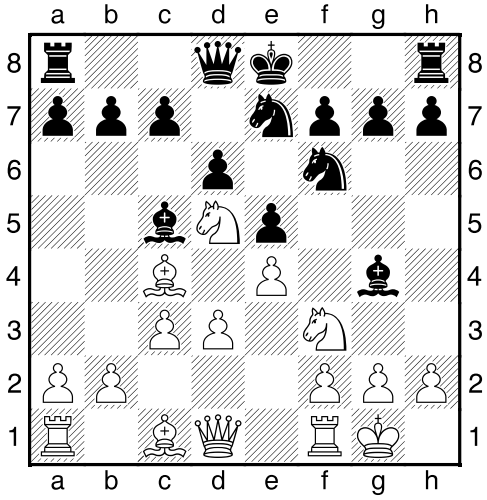

příklad Bílý na tahu (pš x423)

?

2.

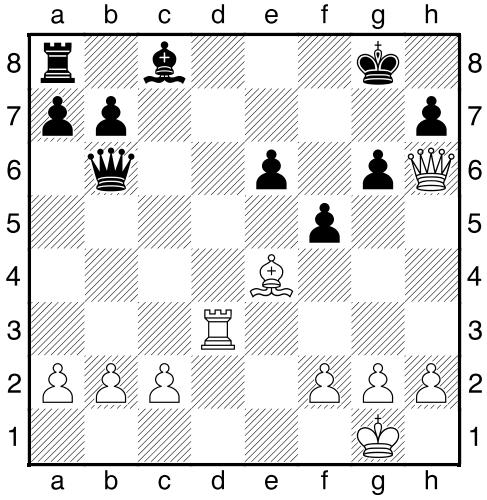

příklad Bílý na tahu (pš x130)

?

3.

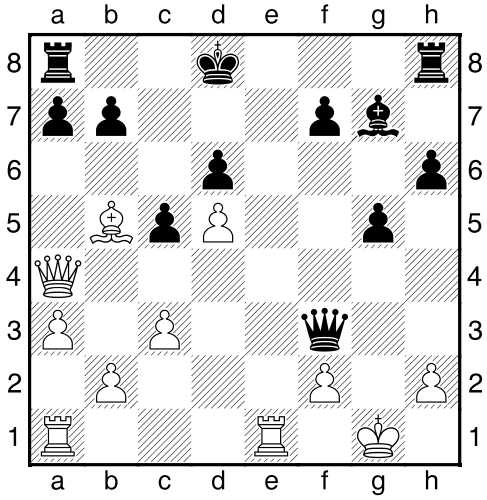

příklad Bílý na tahu (pš 1/239)

?

4.

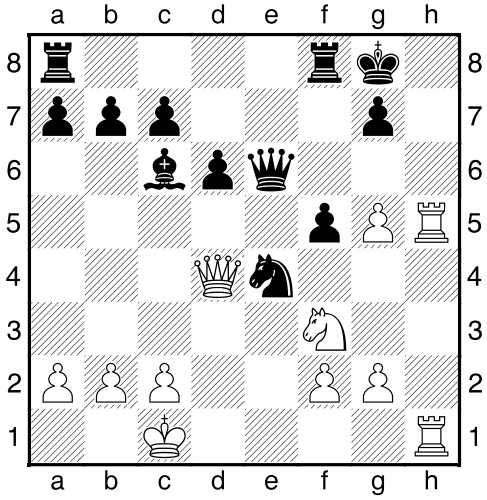

příklad Bílý na tahu (pš 1/113)

?

HRADIŠTĚ A DÚ38a 07.06.2021,
Taktika a koncovky

!!! pod každý diagram napište,
jak tyto partie dopadnou !!!
!!! podpořte svoje názory variantami !!!
druhá strana ze dvou

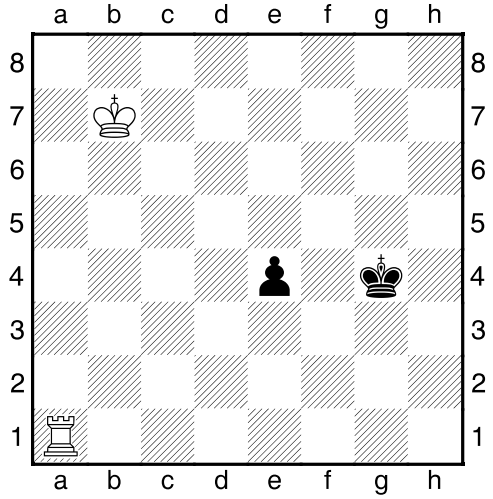

Bílý na tahu

?, ?

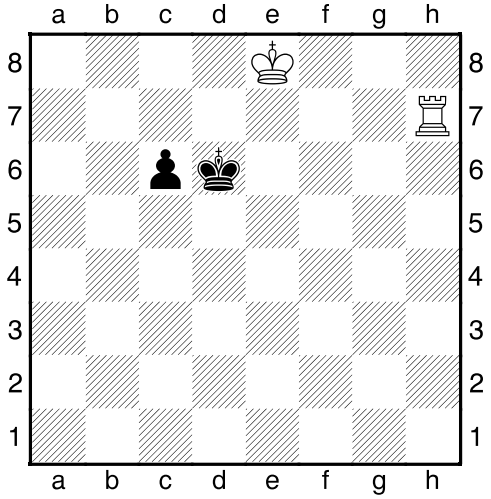

Bílý na tahu

?, ?

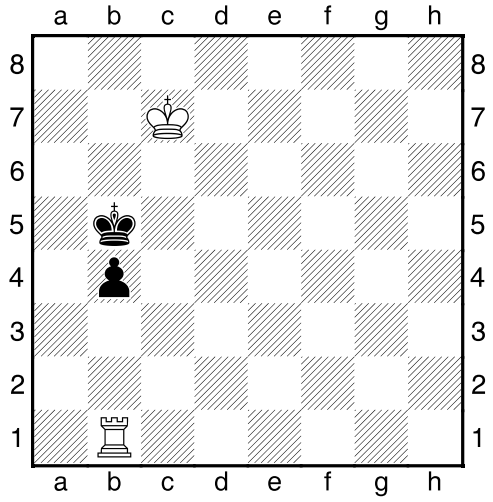

Bílý na tahu

?, ?

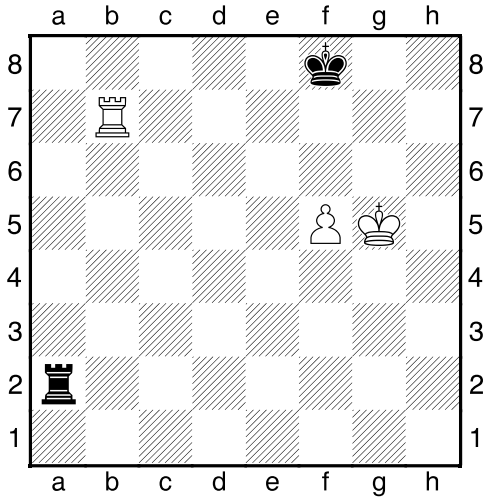

Bílý na tahu

?, ?