**HRADIŠTĚ A DÚ39a 14.06.2021,**
**Taktika a koncovky**

**první strana ze dvou**

1.

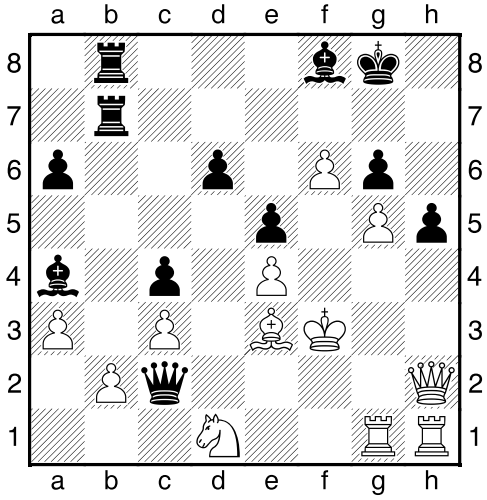

příklad Černý na tahu (pš 3/36)

?

2.

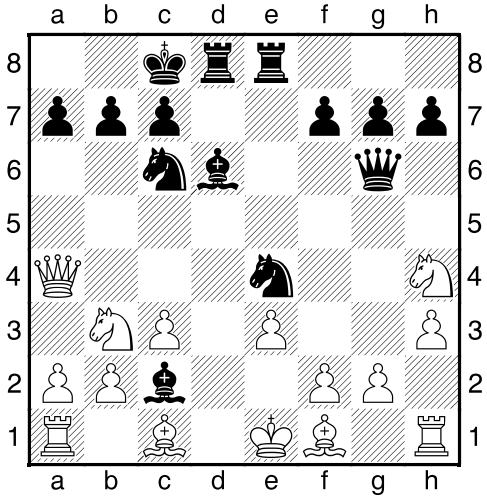

příklad Černý na tahu (pš x449)

?

3.

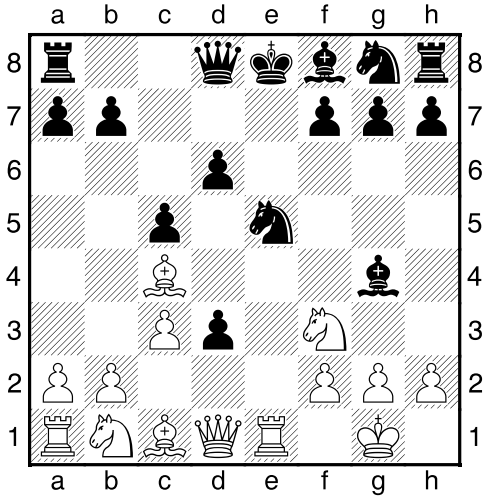

příklad Bílý na tahu (pš 3/309)

?

4.

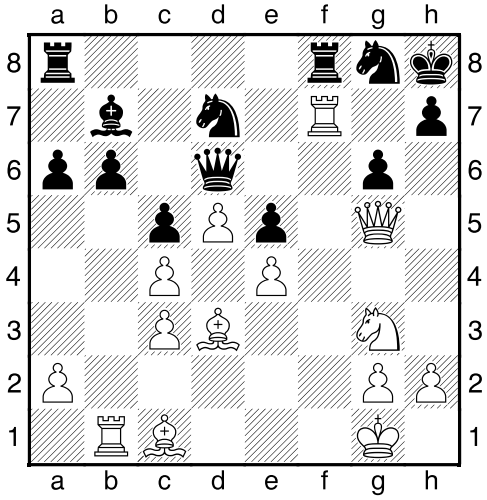

příklad Bílý na tahu (pš x404)

?

**HRADIŠTĚ A DÚ39a 14.06.2021,**
**Test věžových koncovek**

**!!! pod každý diagram napište,**
**jak tyto partie dopadnou !!!**
**!!! podpořte svoje názory variantami !!!**
**druhá strana ze dvou**

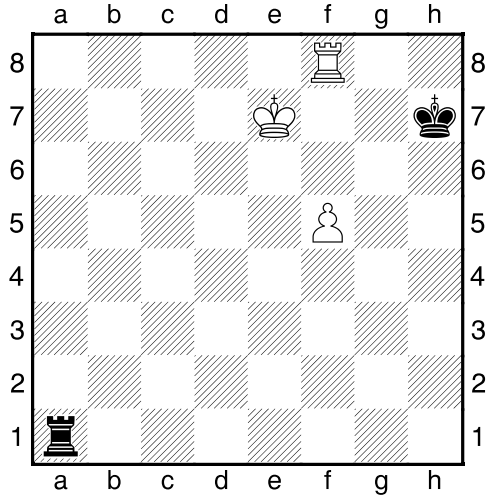

Černý na tahu

?, ?

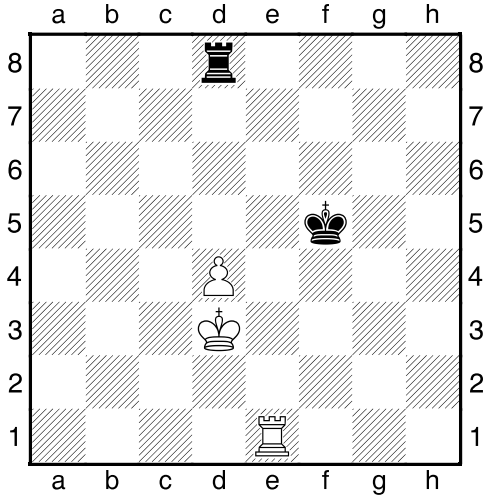

Bílý na tahu

?, ?

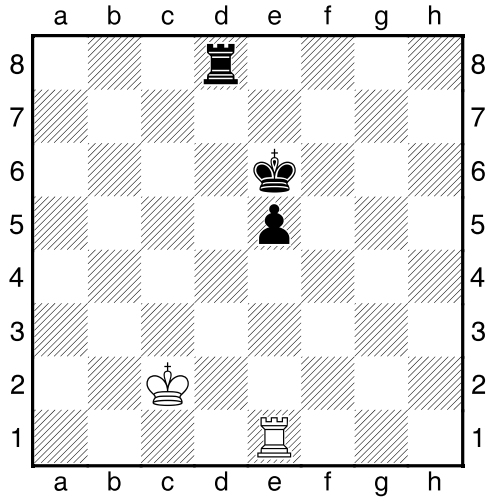

Černý na tahu

?, ?

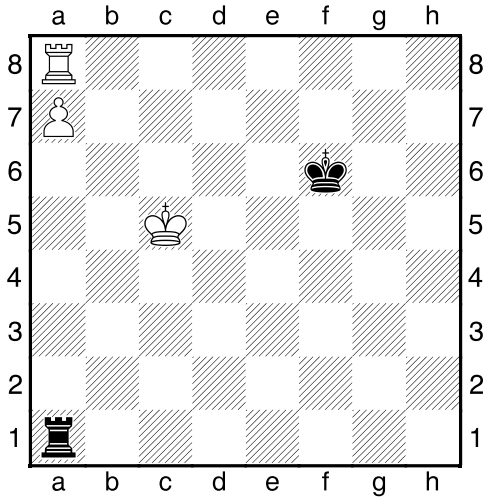

Černý na tahu

?, ?