HRADIŠTĚ B, DÚ01a, 07.09.2020,
Taktika a koncovky

první strana ze dvou

1.

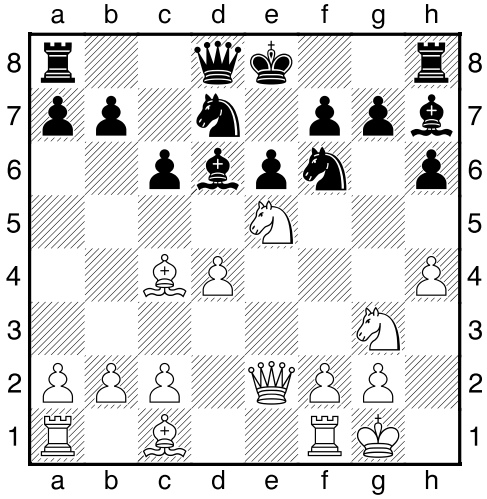

příklad Bílý na tahu (pš 3/246)

?

2.

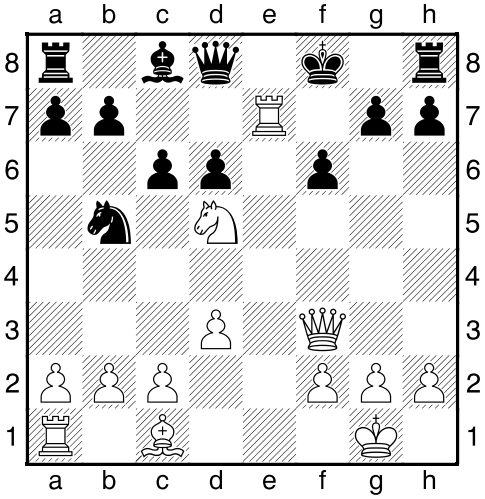

příklad Bílý na tahu (pš 2/305)

?

3.

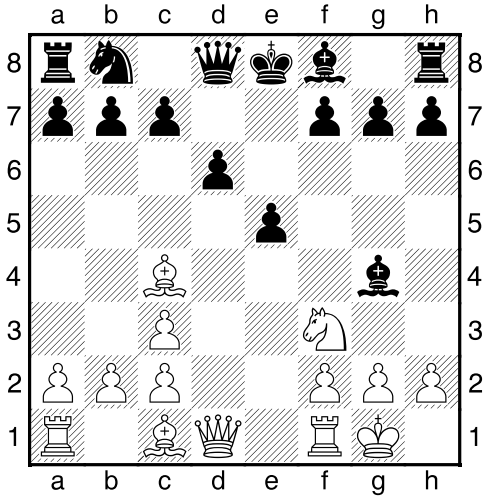

příklad Bílý na tahu (pš 2/296)

?

4.

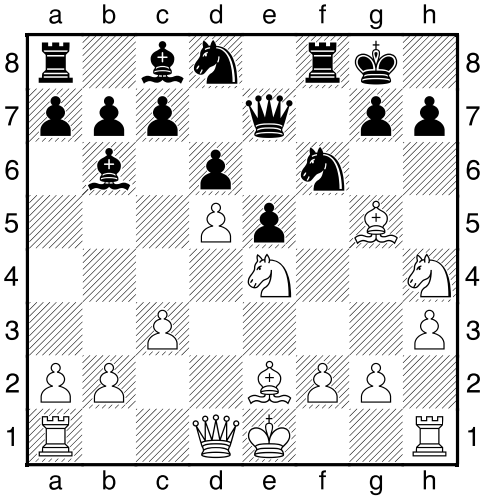

příklad Černý na tahu (pš 5/304)

?

<u>HRADIŠTĚ B, DÚ01a, 07.09.2020,</u>
<u>Taktika a koncovky</u>
(ŠK Biolek 007,4x)

!!! Pod každý diagram napište první tah a jak partie dopadne !!!
(navíc můžete v diagramech označit KP)
druhá strana ze dvou

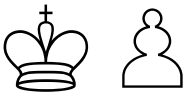

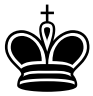

1.

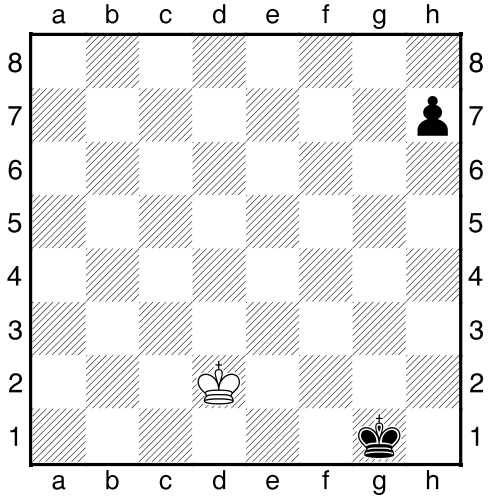

příklad Bílý na tahu

2.

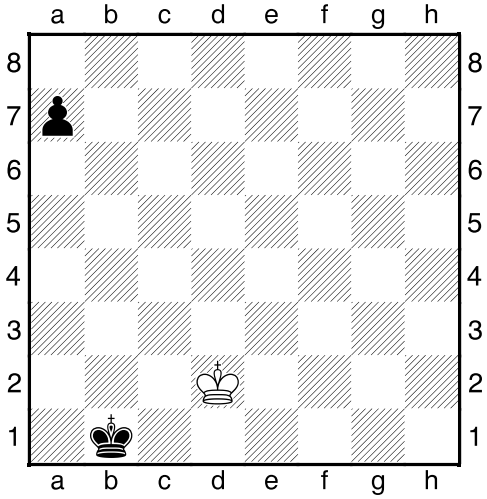

příklad Černý na tahu

3.

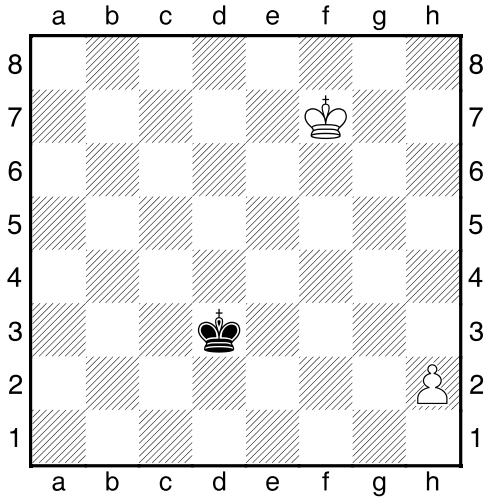

příklad Černý na tahu

4.

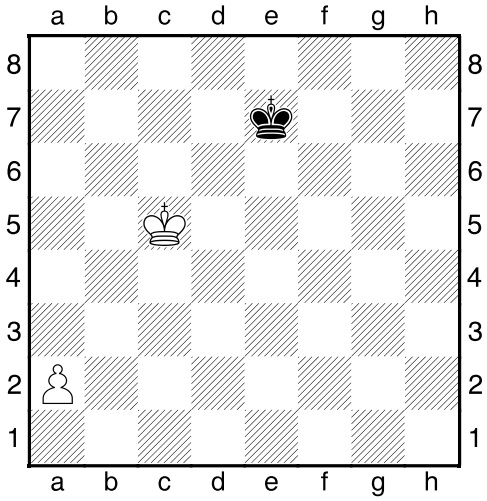

příklad Bílý na tahu