HRADIŠTĚ B DÚ15a 14.12.2020,
Taktika a koncovky

první strana ze dvou

1.

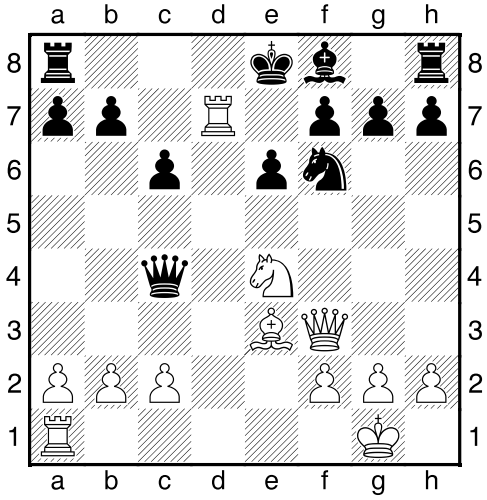

příklad Bílý na tahu (pš 3/171)

?

2.

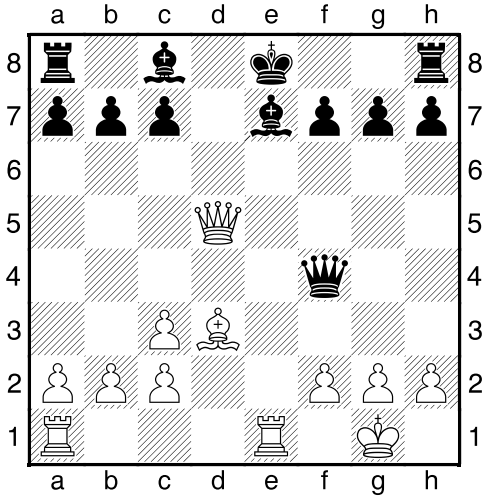

příklad Bílý na tahu (pš x171)

?

3.

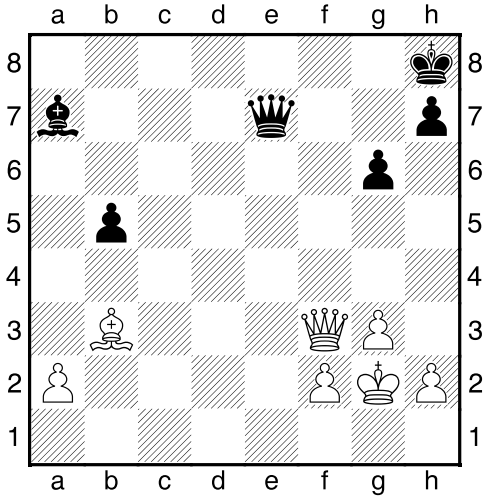

příklad Bílý na tahu (pš 3/248)

?

4.

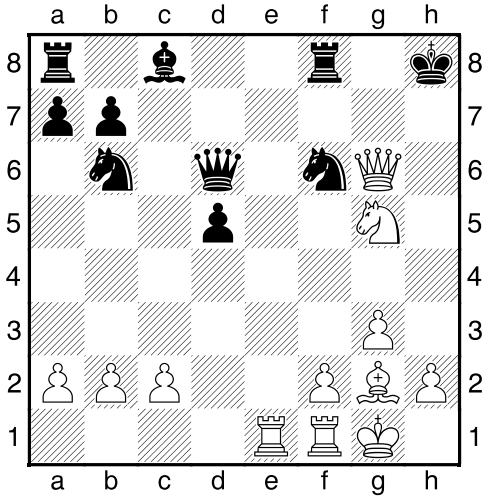

příklad Bílý na tahu (pš x393)

?

<u>HRADIŠTĚ B DÚ15a 14.12.2020,</u>
<u>Taktika a koncovky</u>
(ŠK Biolek 009,1)

!!! Pod každý diagram napište první tah a jak partie dopadne !!!

druhá strana ze dvou

1.

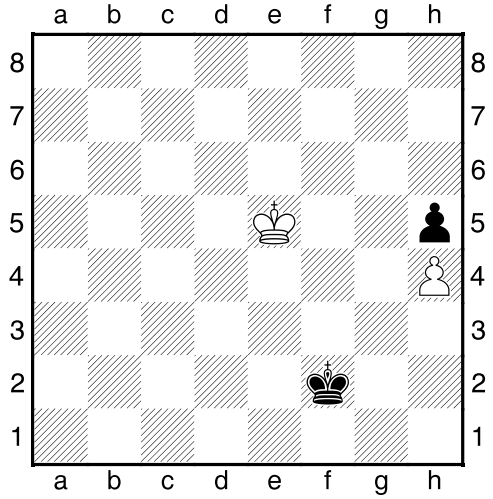

příklad Bílý na tahu

2.

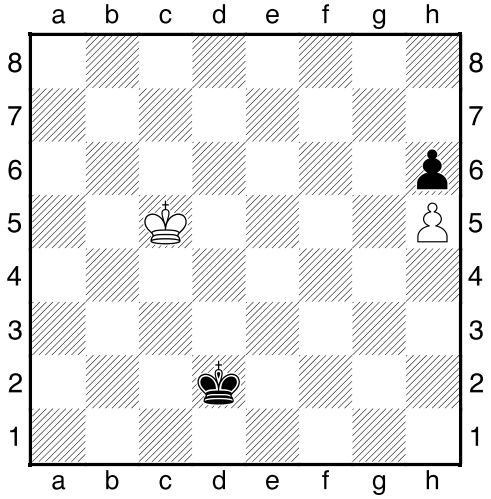

příklad Bílý na tahu

3.

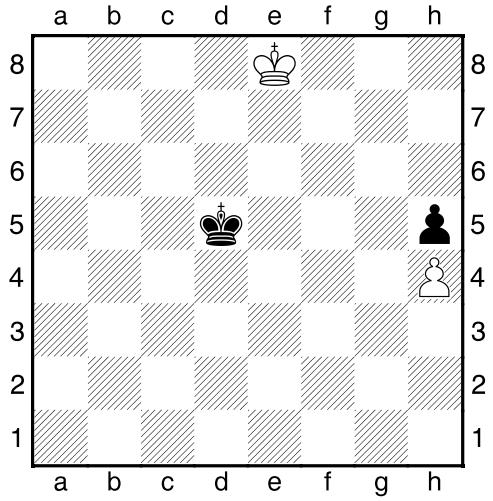

příklad Černý na tahu

4.

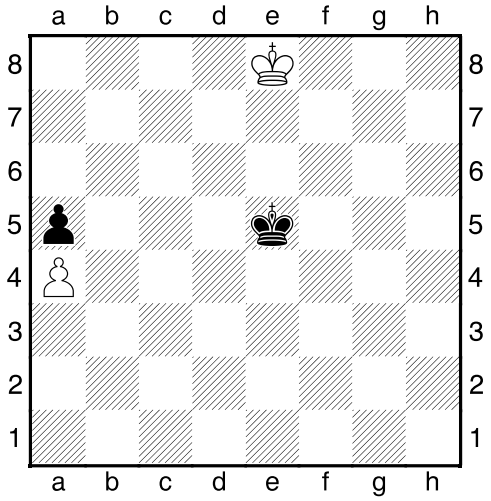

příklad Černý na tahu