HRADIŠTĚ B DÚ36a 24.05.2021,
Taktika a koncovky

první strana ze dvou

1.

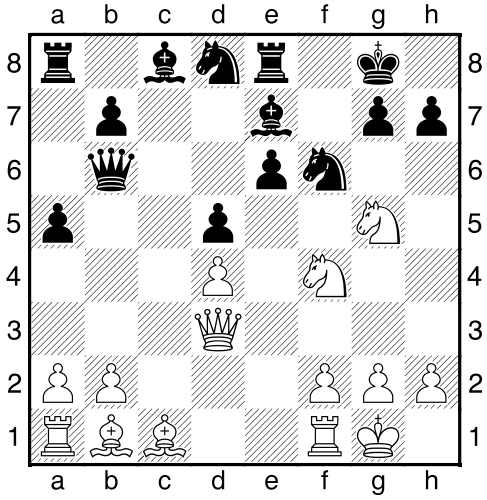

příklad Bílý na tahu (pš 3/301)

?

2.

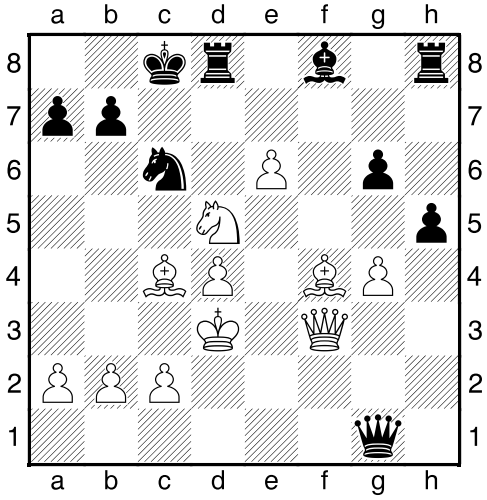

příklad Bílý na tahu (pš x283)

?

3.

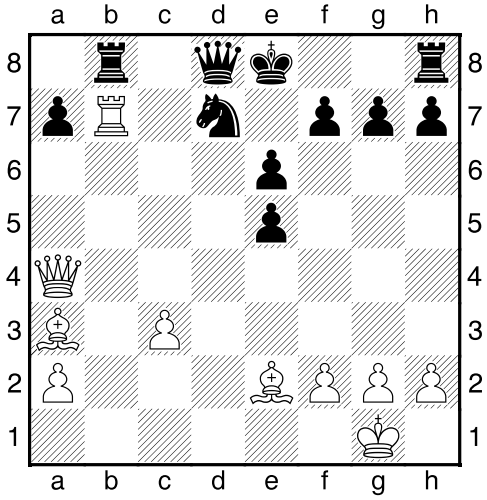

příklad Bílý na tahu (pš 2/191)

?

4.

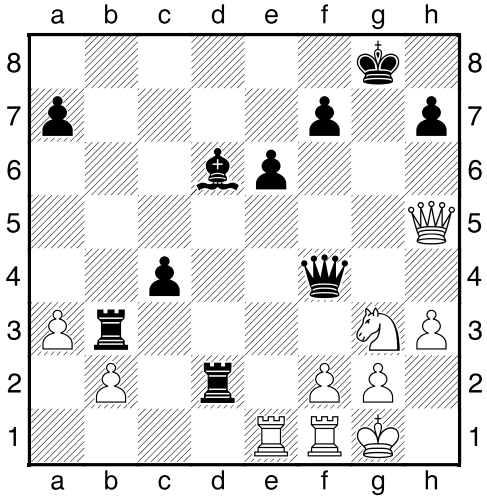

příklad Černý na tahu (pš 1/237)

?

<u>HRADIŠTĚ B DÚ36a 24.05.2021,</u>
<u>Taktika a koncovky</u>
(ŠK Biolek 007,y)

!!! Pod každý diagram napište první tah a jak partie dopadne !!!

druhá strana ze dvou

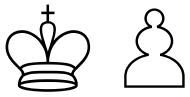

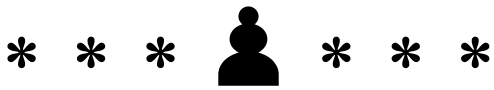

1.

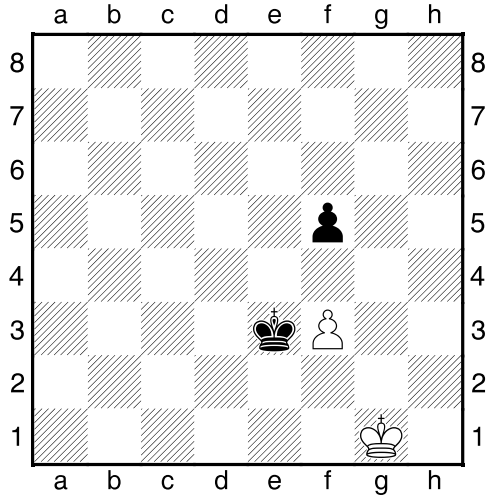

příklad Bílý na tahu

2.

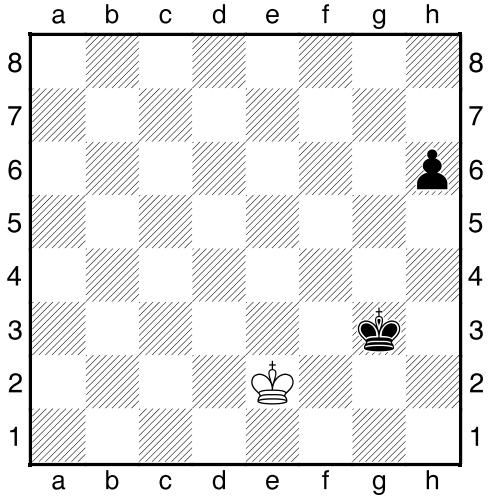

příklad Černý na tahu

3.

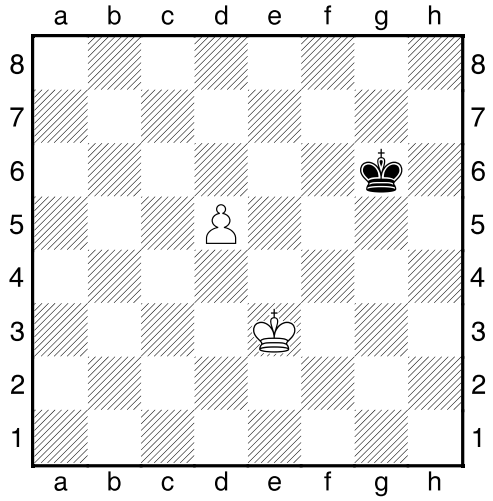

příklad Bílý na tahu

4.

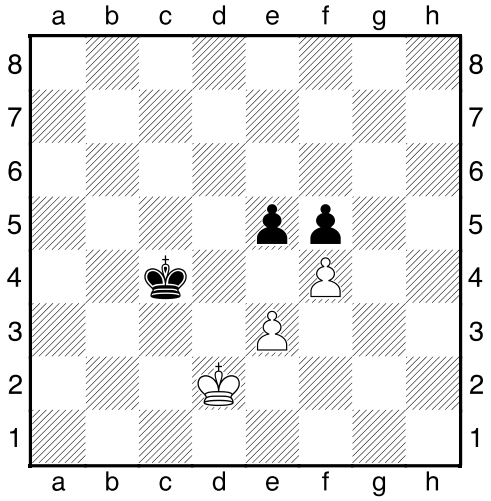

příklad Černý na tahu