Malí Rusáci, List 057, co byste zahráli?

HRADIŠTĚ C DÚ15a 14.12.2020, str. 1/3

Bílý na tahu

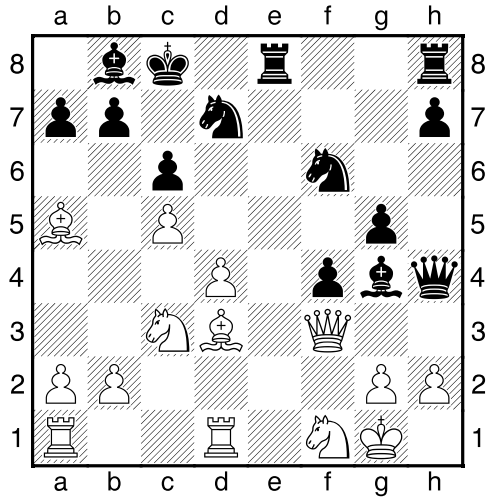

Bílý na tahu

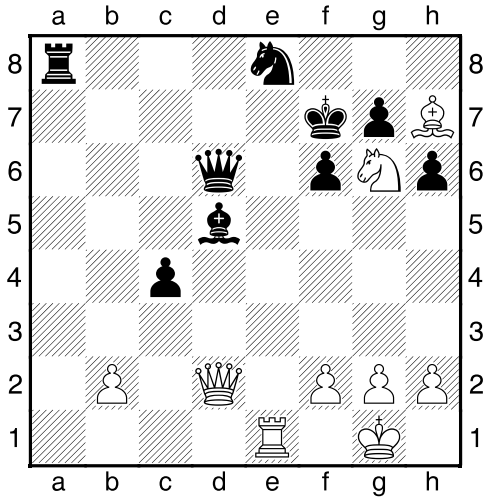

Bílý na tahu

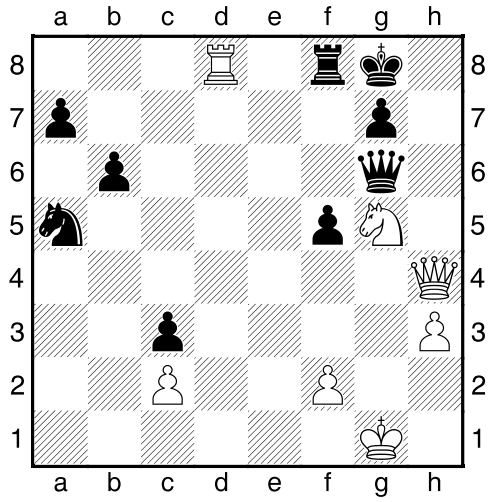

Bílý na tahu

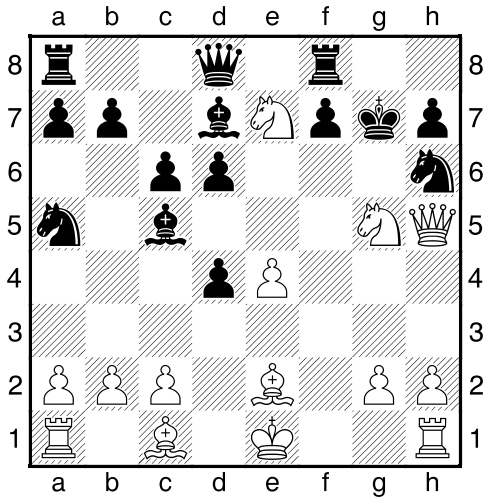

Bílý na tahu

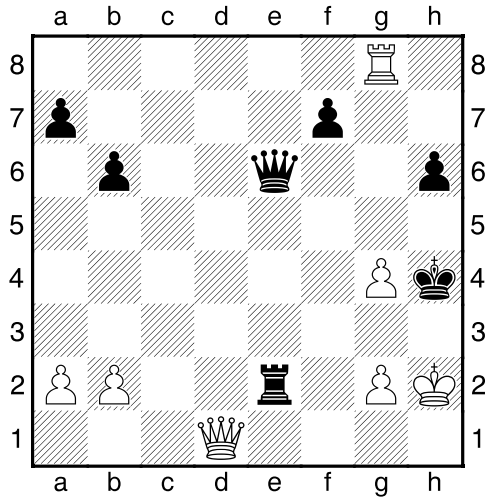

Bílý na tahu

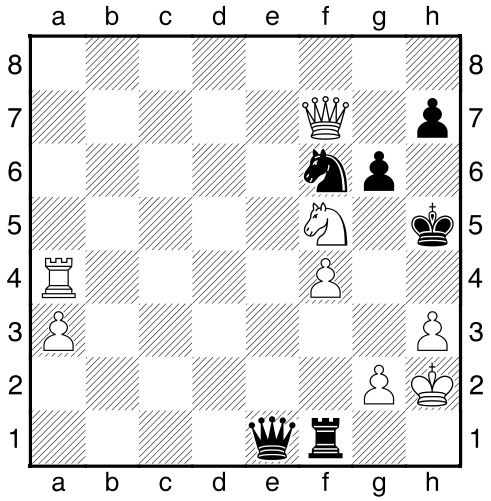

Malí Rusáci, List 084, co byste zahráli?

Bílý na tahu

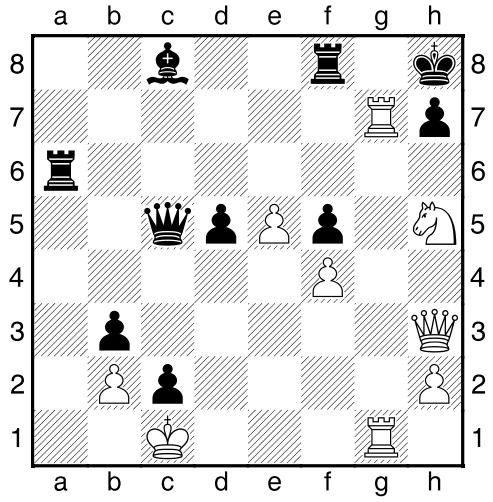

Bílý na tahu

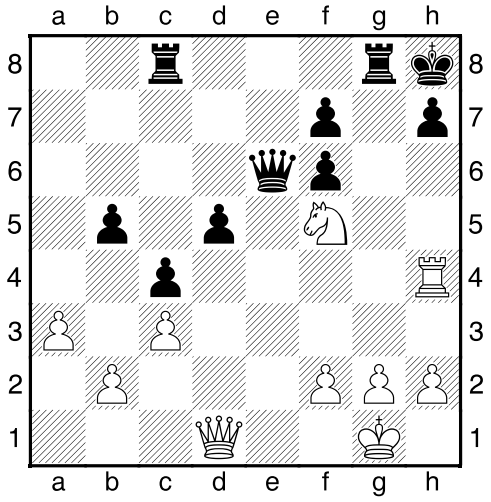

Bílý na tahu

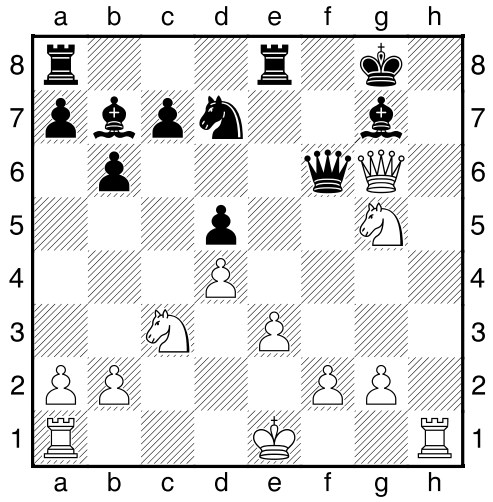

Bílý na tahu

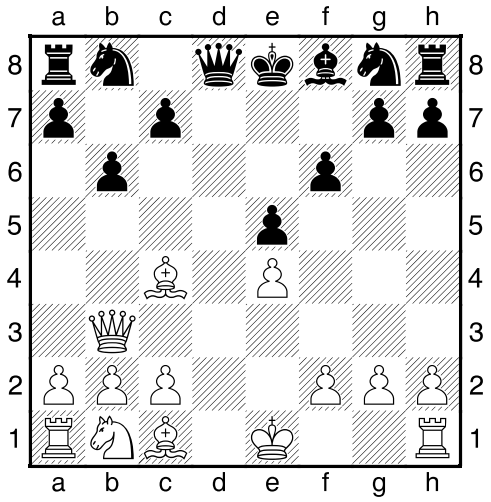

Bílý na tahu

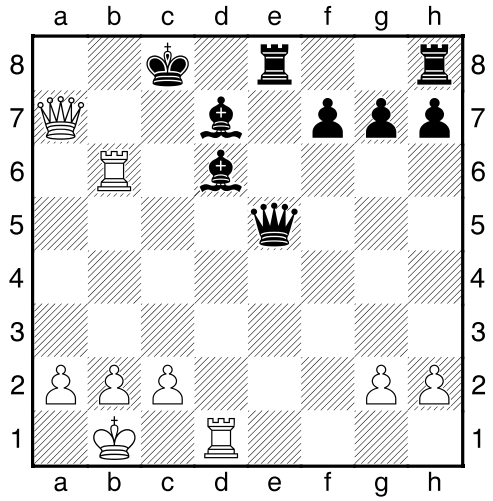

Bílý na tahu

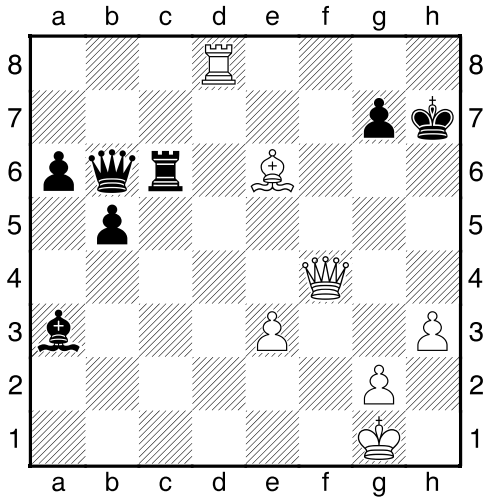

<u>HRADIŠTĚ C DÚ15a 14.12.2020,</u>
<u>Taktika a koncovky</u>
(ŠK Biolek 009,1)

!!! Pod každý diagram napište první tah a jak partie dopadne !!!

třetí strana ze tří

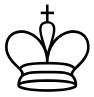

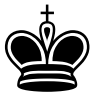

1.

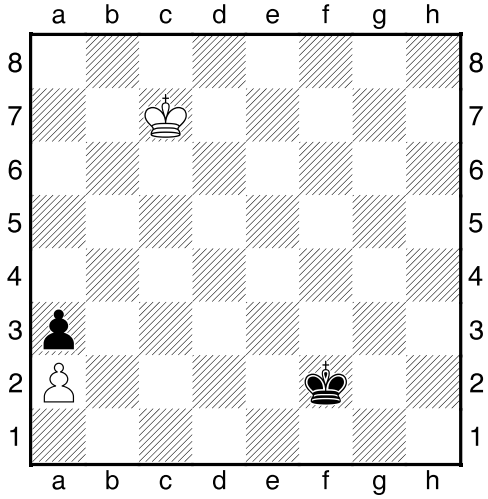

příklad Černý na tahu

2.

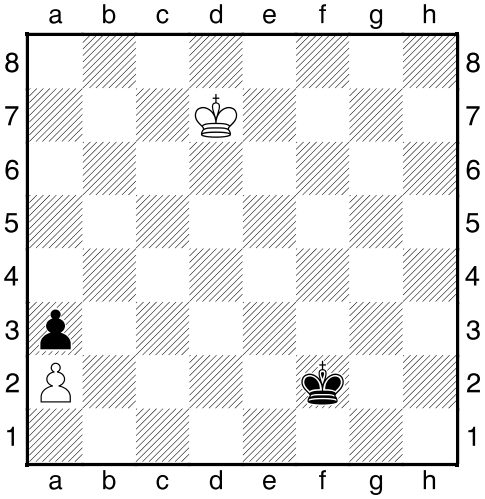

příklad Černý na tahu

3.

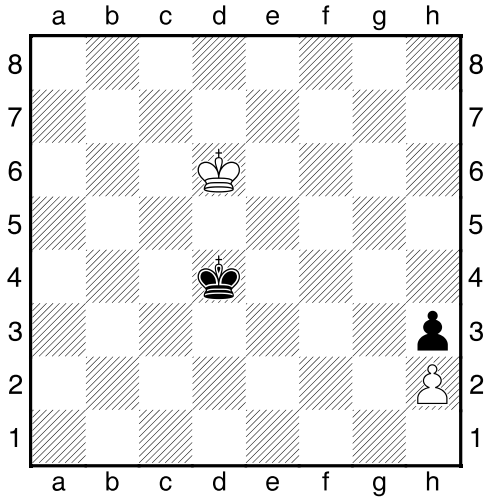

příklad Bílý na tahu

4.

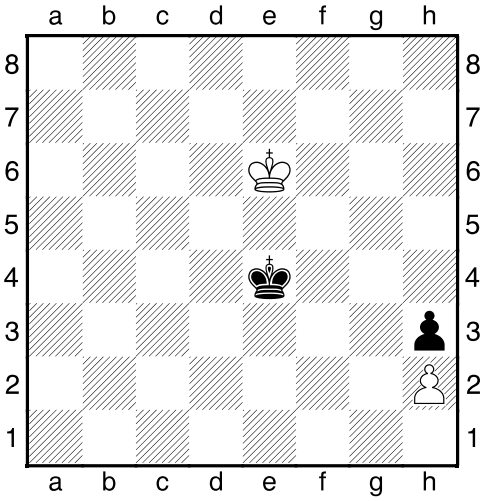

příklad Bílý na tahu