HRADIŠTĚ C, DÚ36b, 24.05.2019,
Taktika obtížnější

1.

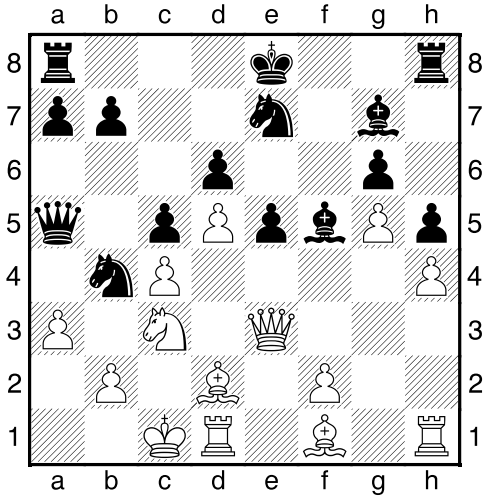

příklad Černý na tahu (pš 3/218)

?

2.

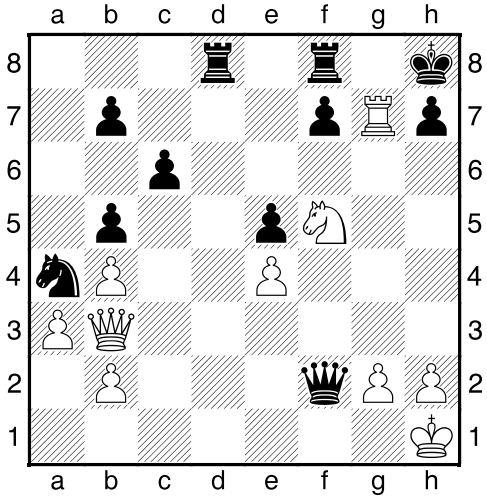

příklad Bílý na tahu (pš 3/281)

?

3.

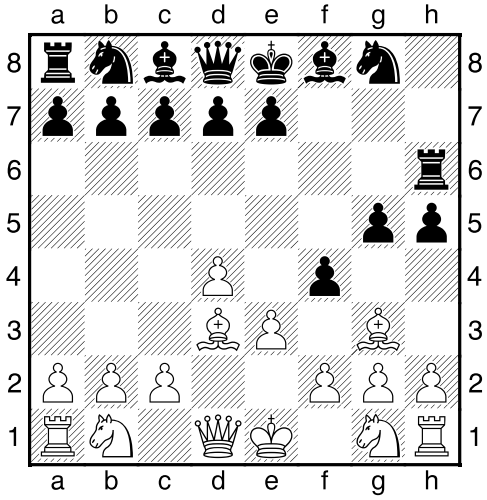

příklad Bílý na tahu (pš 1/34)

?

4.

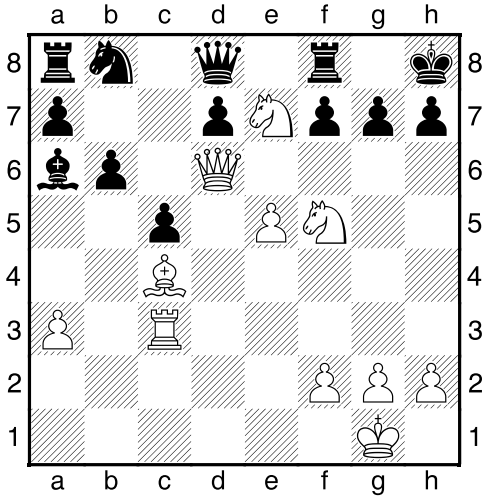

příklad Bílý na tahu (pš 1/139)

Spočítejte, k čemu vede překrásný tah 1.Dg6!!